ACADÉMIE
DE NORMANDIE
Liberté
Égalité
Fraternité

De la manipulation à la modélisation

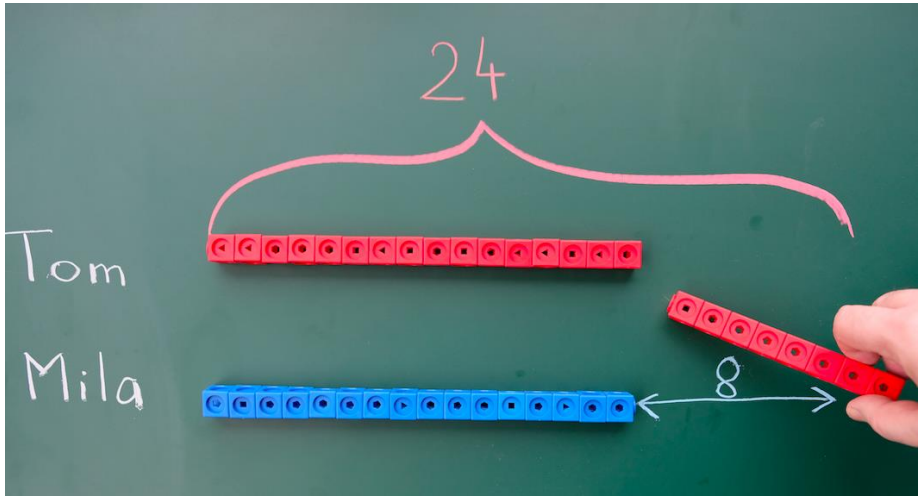

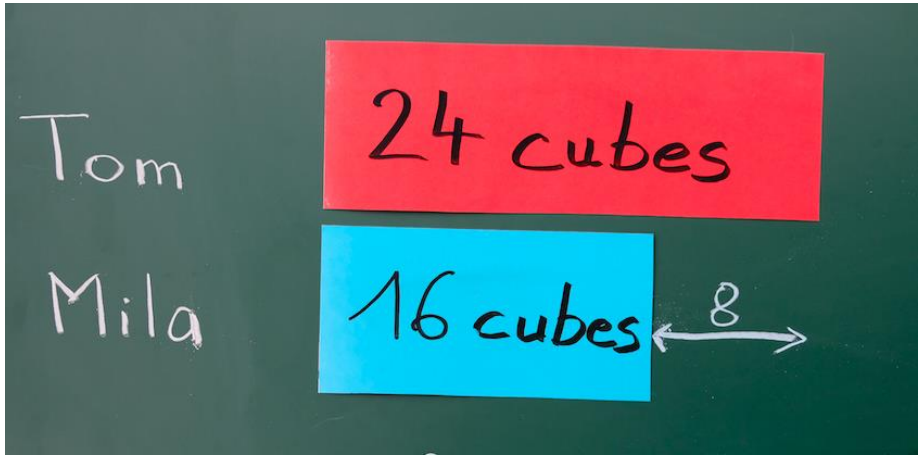

Tom a 24 cubes dans sa boîte.
Il a 8 cubes de plus que Mila.
Combien de cubes Mila a-t-elle ?

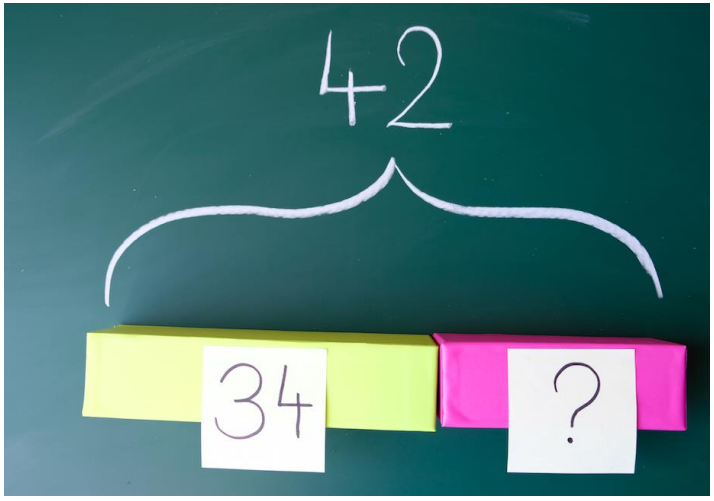

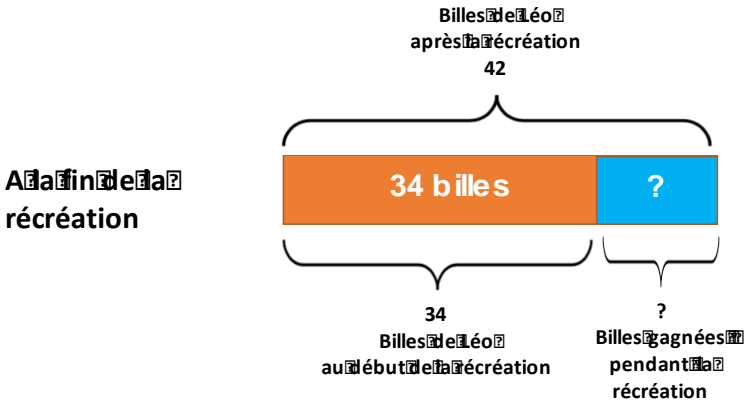

Avant la récréation, Léo avait 34 billes.
A la fin de la récréation, il en a 42.
Combien de billes Léo a-t-il gagnées ?